1.

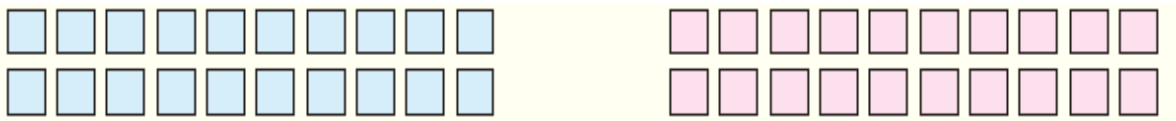

Обој половину квадратића А и половину квадратића В:

А **В**

2.

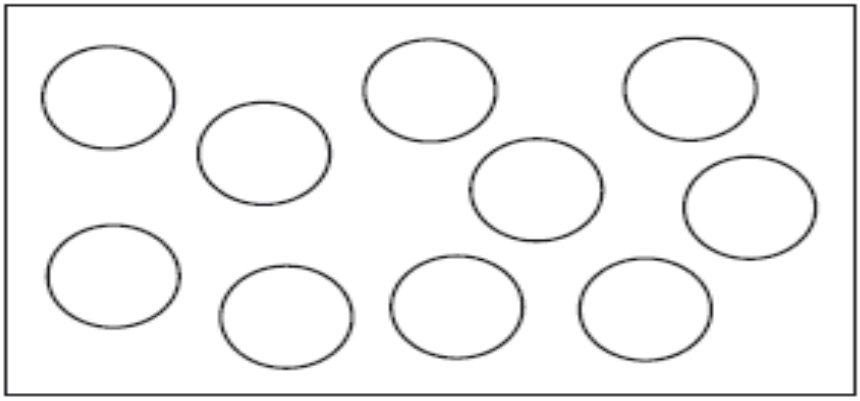

Обој половину укупног броја куглица плаво, а другу половину зелено.

3.

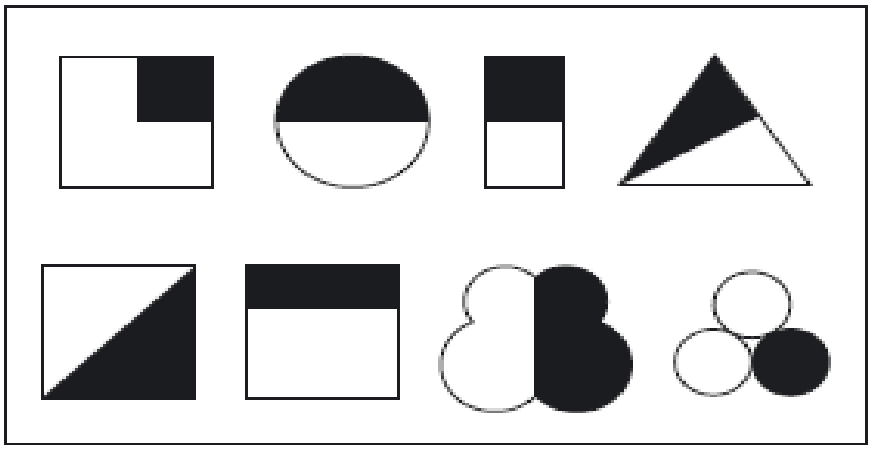

Заокружи оне фигуре којима су половине затамњене.

4.

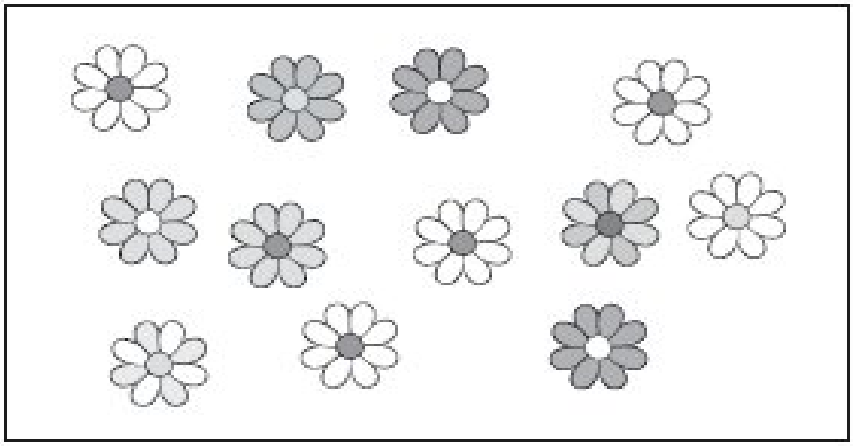

Подели слику једном правом линијом на два дела, тако да у сваком делу буде половина цветова.

5.

Колико листова има књига чија је половина 38 листова?