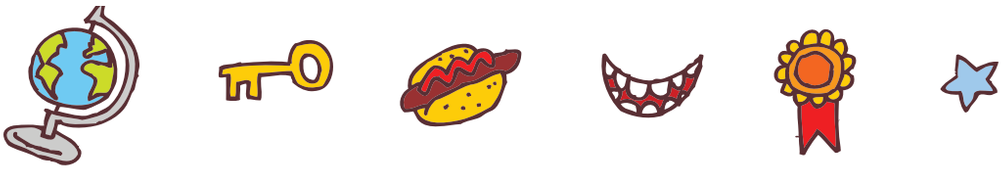

Квизић 1

1.

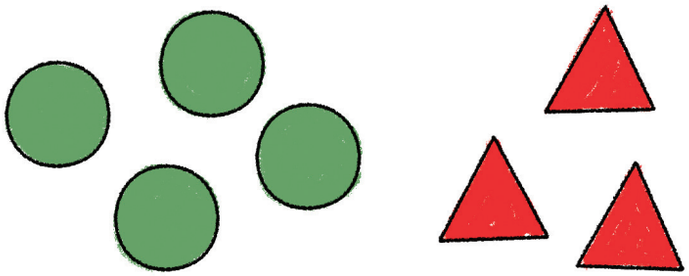

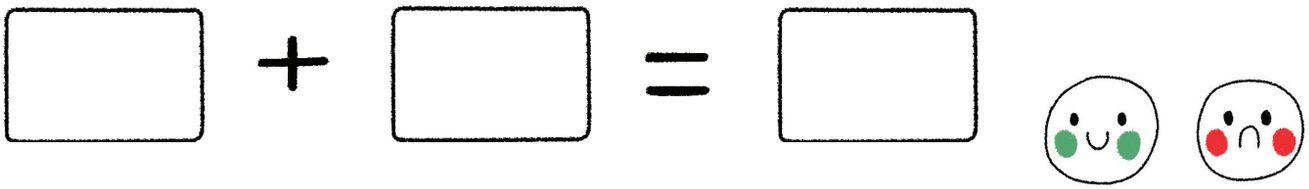

У празна поља упиши одговарајуће бројеве.

2.

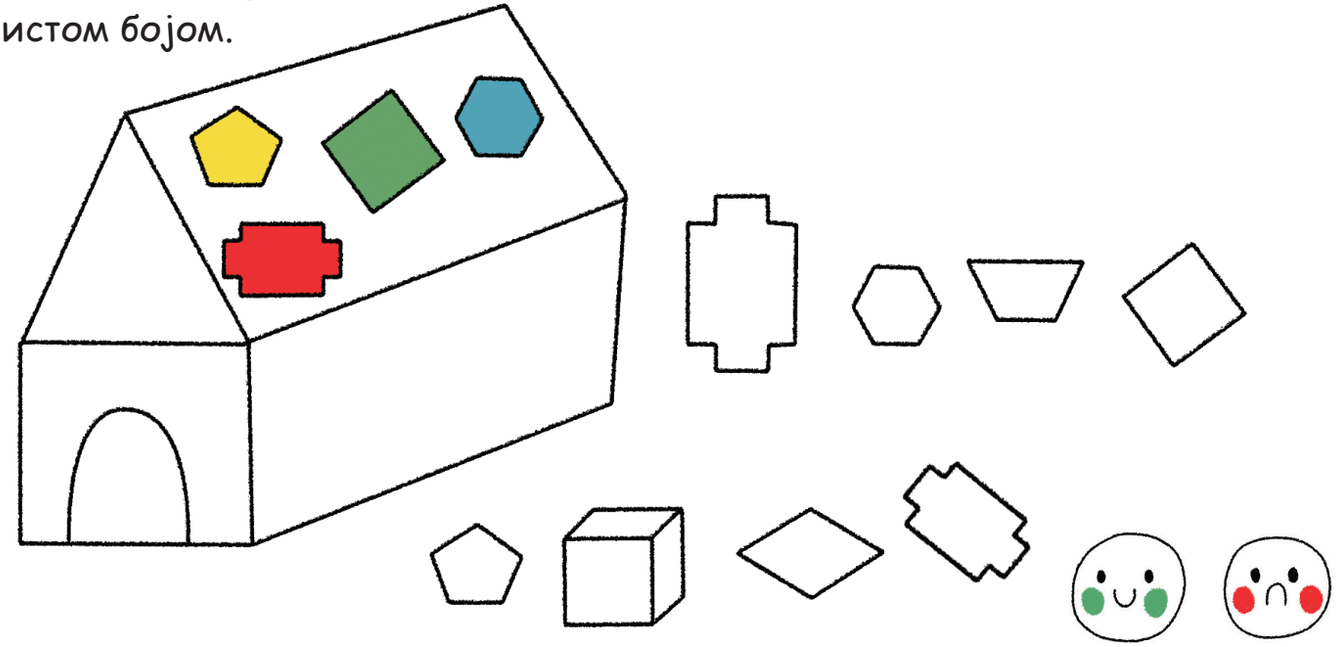

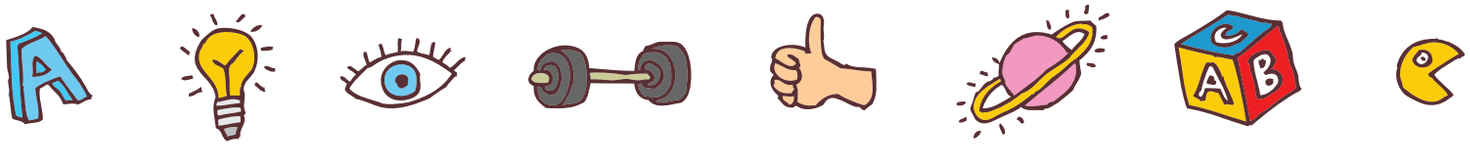

На крову куће недостаје неколико лимова. Пронађи одговарајуће лимове и обој их истом бојом.

3.

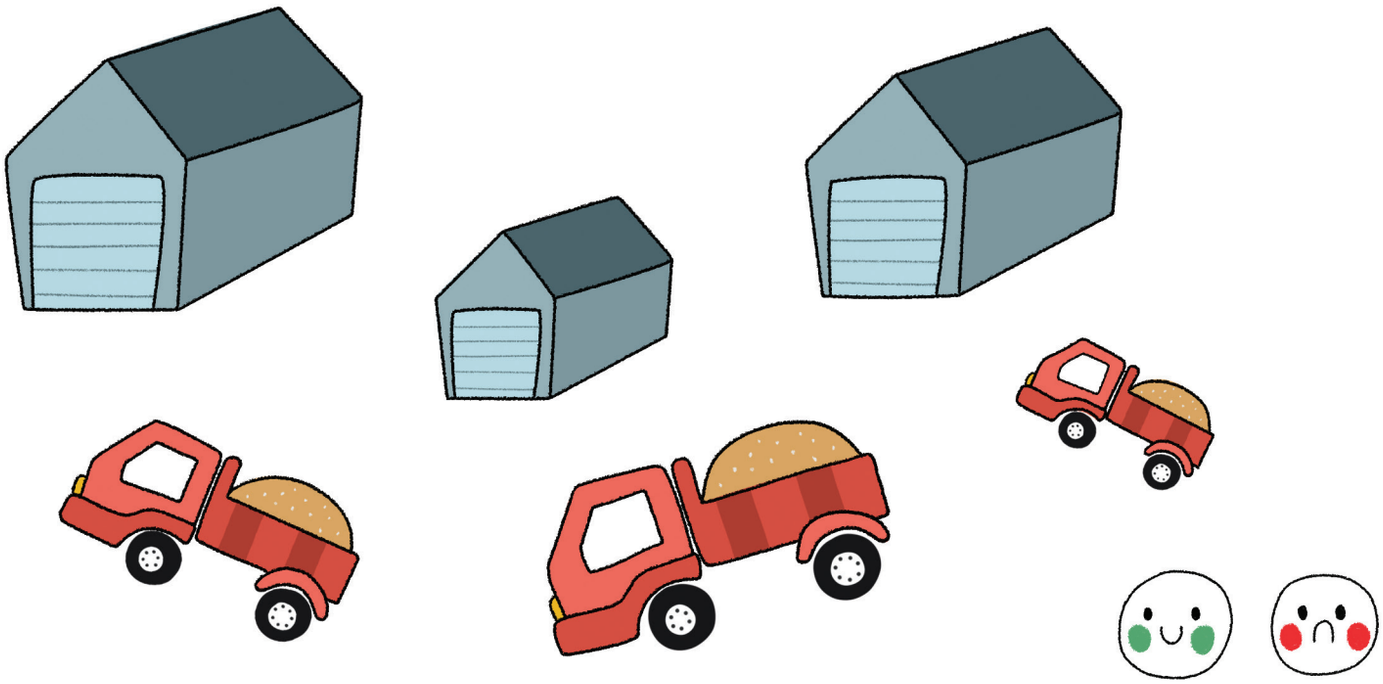

Линијом повежи сваки камион с његовом гаражом.

4.

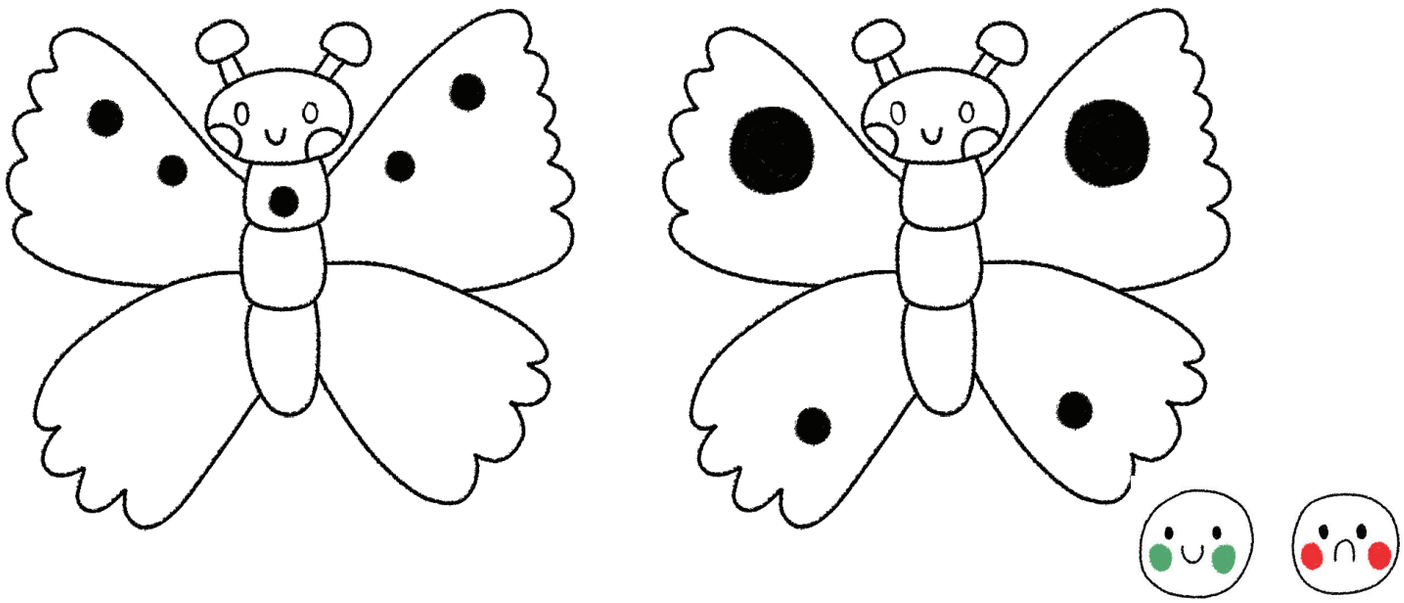

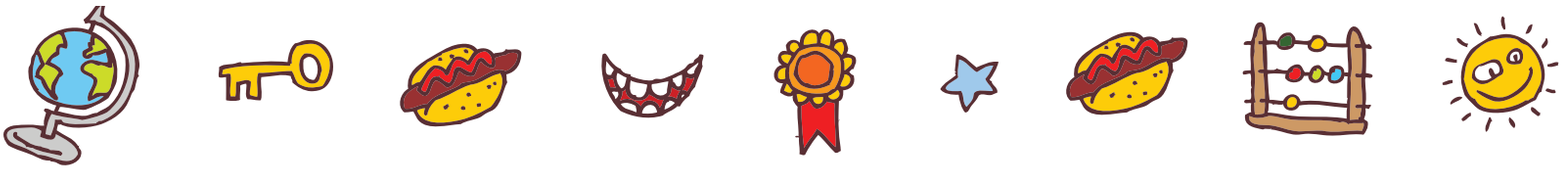

Обој лептира на којем видиш више црних кругова.

5.

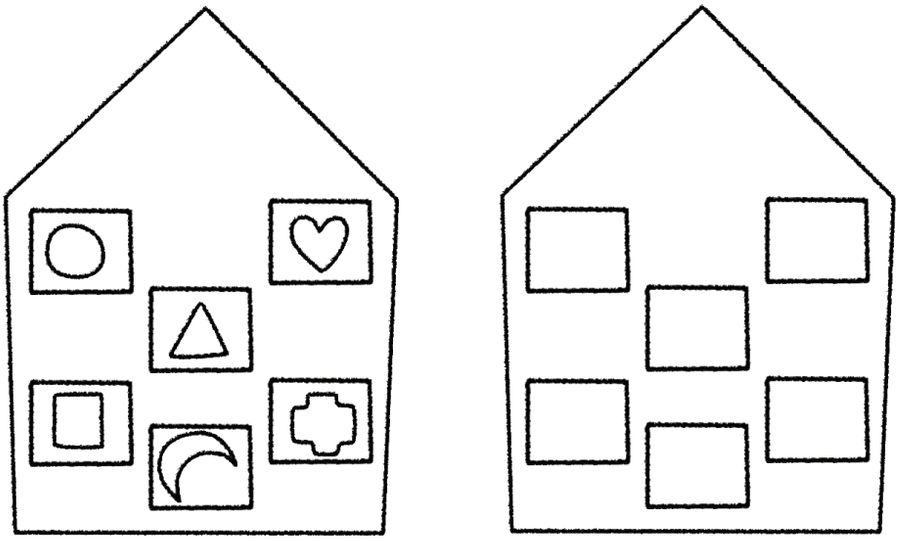

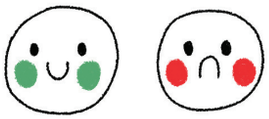

На прозорима друге кућице нацртај исте фигуре као што су оне на прозорима прве кућице.

6.

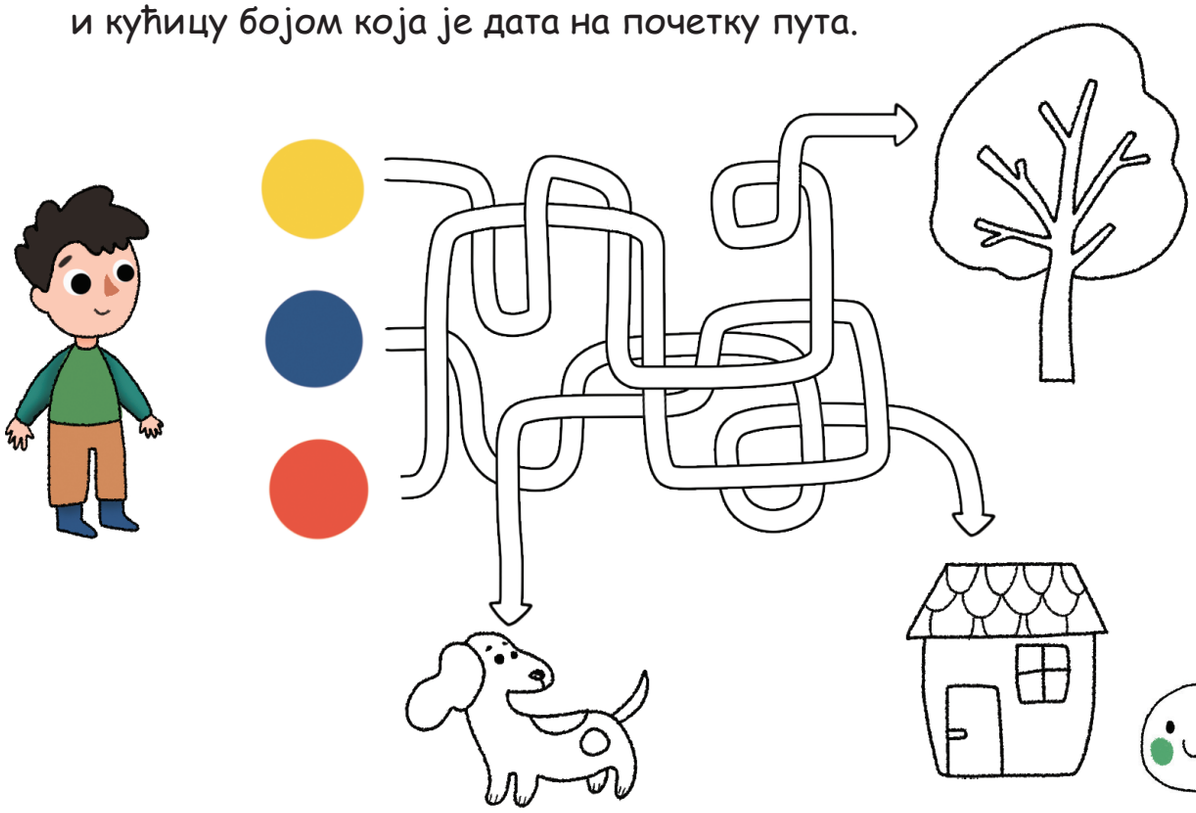

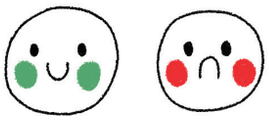

На слици су три пута. Један води до пса, други до дрвета, а трећи до кућице. Открај где који пут води и обој пса, дрво и кућицу бојом која је дата на почетку пута.

7.

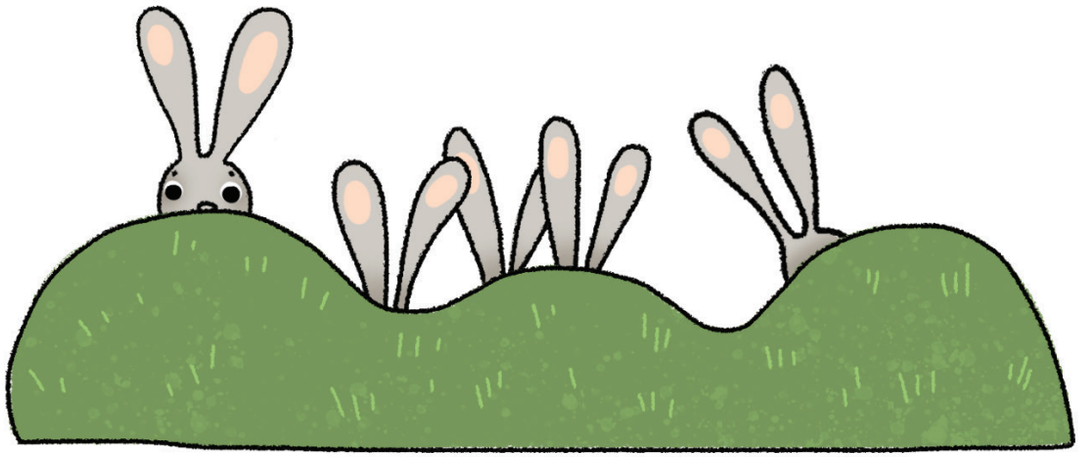

Колико зечева видиш иза брда? Заокружи број.

5 6 10

8.

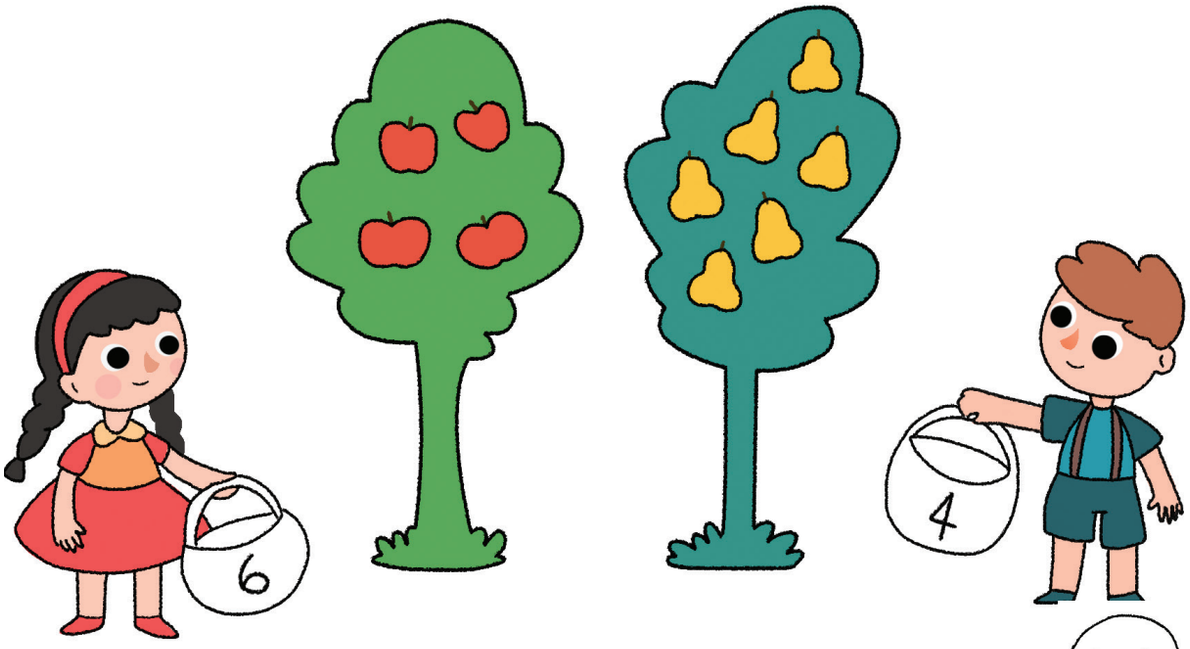

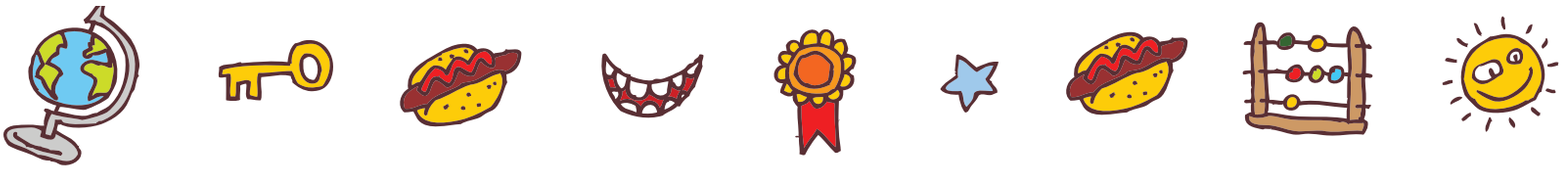

Ивица и Марица су пошли да беру јабуке и крушке. Једно дете бере само крушке, а друго само јабуке. Корпу детета које бере јабуке обој плавом бојом, а корпу детета које бере крушке обој сивом бојом.

9.

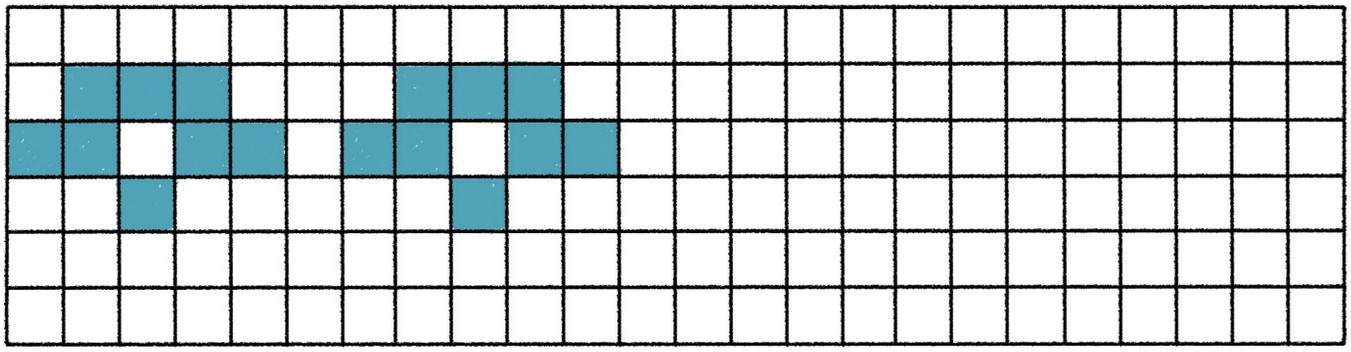

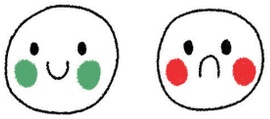

Настави да бојиш квадратиће као што је започето.

10.

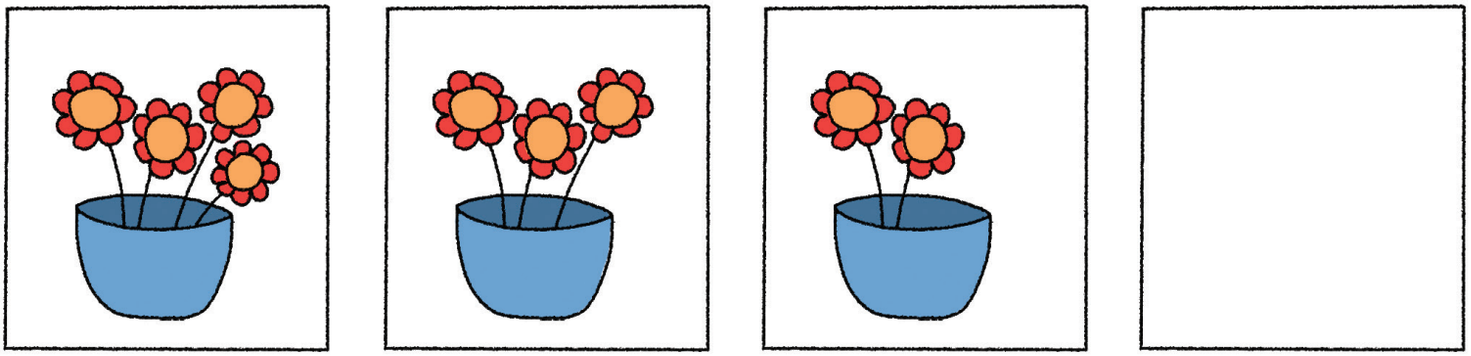

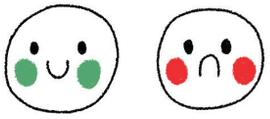

Уцртај у празно поље одговарајућу слику.

УКУПНО	